SET-1

Series WXY5Z

प्रश्न-पत्र कोड
Q.P. Code **64/5/1**

रोल नं.
Roll No. | | | | | | | | |

परीक्षार्थी प्रश्न-पत्र कोड को उत्तर-पुस्तिका के मुख-पृष्ठ पर अवश्य लिखें।
Candidates must write the Q.P. Code on the title page of the answer-book.

- कृपया जाँच कर लें कि इस प्रश्न-पत्र में मुद्रित पृष्ठ **23 + 2** मानचित्र हैं।
- प्रश्न-पत्र में दाहिने हाथ की ओर दिए गए प्रश्न-पत्र कोड को परीक्षार्थी उत्तर-पुस्तिका के मुख-पृष्ठ पर लिखें।
- कृपया जाँच कर लें कि इस प्रश्न-पत्र में **30** प्रश्न हैं।
- **कृपया प्रश्न का उत्तर लिखना शुरू करने से पहले, उत्तर-पुस्तिका में यथा स्थान पर प्रश्न का क्रमांक अवश्य लिखें।**
- इस प्रश्न-पत्र को पढ़ने के लिए 15 मिनट का समय दिया गया है। प्रश्न-पत्र का वितरण पूर्वाह्न में 10.15 बजे किया जाएगा। 10.15 बजे से 10.30 बजे तक परीक्षार्थी केवल प्रश्न-पत्र को पढ़ेंगे और इस अवधि के दौरान वे उत्तर-पुस्तिका पर कोई उत्तर नहीं लिखेंगे।
- Please check that this question paper contains **23** printed pages + **2** Maps.
- Q.P. Code given on the right hand side of the question paper should be written on the title page of the answer-book by the candidate.
- Please check that this question paper contains **30** questions.
- **Please write down the Serial Number of the question in the answer-book at the given place before attempting it.**
- 15 minute time has been allotted to read this question paper. The question paper will be distributed at 10.15 a.m. From 10.15 a.m. to 10.30 a.m., the candidates will read the question paper only and will not write any answer on the answer-book during this period.

भूगोल (सैद्धान्तिक)

GEOGRAPHY (Theory)

*निर्धारित समय : **3** घण्टे* — *अधिकतम अंक : **70***

*Time allowed : **3** hours* — *Maximum Marks : **70***

सामान्य निर्देश :

निम्नलिखित निर्देशों को ध्यानपूर्वक पढ़िए और उनका पालन कीजिए :

(i) *इस प्रश्न-पत्र में **30** प्रश्न हैं। **सभी** प्रश्न **अनिवार्य** हैं।*

(ii) *प्रश्न-पत्र **पाँच** खण्डों में विभाजित है – **खण्ड क, ख, ग, घ** एवं **ङ**।*

(iii) ***खण्ड क** – प्रश्न संख्या **1** से **17** तक बहुविकल्पीय प्रकार के प्रश्न हैं। प्रत्येक प्रश्न **1** अंक का है ।*

(iv) ***खण्ड ख** – प्रश्न संख्या **18** एवं **19** स्रोत-आधारित प्रश्न हैं। प्रत्येक प्रश्न **3** अंकों का है।*

(v) ***खण्ड ग** – प्रश्न संख्या **20** से **23** तक लघु-उत्तरीय प्रकार के प्रश्न हैं। प्रत्येक प्रश्न **3** अंकों का है। इन प्रश्नों के उत्तर 80 से 100 शब्दों में लिखा जाना चाहिए।*

(vi) ***खण्ड घ** – प्रश्न संख्या **24** से **28** तक दीर्घ-उत्तरीय प्रकार के प्रश्न हैं। प्रत्येक प्रश्न **5** अंकों का है। इन प्रश्नों के उत्तर 120 से 150 शब्दों में लिखा जाना चाहिए।*

(vii) ***खण्ड ङ** – प्रश्न संख्या **29** एवं **30** मानचित्र-आधारित प्रश्न हैं। प्रत्येक प्रश्न **5** अंकों का है ।*

(viii) *इसके अतिरिक्त, ध्यान दें कि दृष्टिबाधित परीक्षार्थियों के लिए चित्र तथा मानचित्र आदि आधारित प्रश्नों के स्थान पर एक अन्य प्रश्न दिया गया है। इन प्रश्नों के उत्तर केवल दृष्टिबाधित परीक्षार्थी ही लिखें।*

(ix) *प्रश्न-पत्र में समग्र विकल्प नहीं दिया गया है। यद्यपि, खण्ड क के अतिरिक्त सभी खण्डों के कुछ प्रश्नों में आंतरिक विकल्प का चयन दिया गया है।*

खण्ड क

*प्रश्न संख्या **1** से **17** बहुविकल्पीय प्रकार के प्रश्न हैं।* *17×1=17*

1. नीचे दो कथन दिए गए हैं। ये अभिकथन (A) और कारण (R) हैं। दोनों कथनों को ध्यानपूर्वक पढ़िए और सही विकल्प का चयन कीजिए।

अभिकथन (A) : सस्ते मूल्य, भारी वजन एवं वजन घटने वाले पदार्थों पर आधारित उद्योग कच्चे माल के स्रोत स्थल के समीप स्थित हैं।

कारण (R) : उत्पादों के मूल्य को कम करने के लिए ऐसा किया जाता है।

विकल्प :

(A) (A) और (R) दोनों सही हैं और (R), (A) की सही व्याख्या है।

(B) (A) और (R) दोनों सही हैं, लेकिन (R), (A) की सही व्याख्या ***नहीं*** है।

(C) (A) ग़लत है, लेकिन (R) सही है।

(D) (A) सही है, लेकिन (R) ग़लत है।

General Instructions :

Read the following instructions carefully and follow them :

(i) *This question paper contains **30** questions. **All** questions are **compulsory**.*

(ii) *Question paper is divided into **five** sections – **Sections A, B, C, D** and **E**.*

(iii) ***Section A** – Questions no. **1** to **17** are Multiple Choice Type Questions. Each question carries **1** mark.*

(iv) ***Section B** – Questions no. **18** and **19** are Source-based Questions. Each question carries **3** marks.*

(v) ***Section C** – Questions no. **20** to **23** are Short Answer Type Questions. Each question carries **3** marks. Answer to these questions shall be written in 80 to 100 words.*

(vi) ***Section D** – Questions no. **24** to **28** are Long Answer Type Questions. Each question carries **5** marks. Answer to these questions shall be written in 120 to 150 words.*

(vii) ***Section E** – Questions no. **29** and **30** are Map-based Questions. Each question carries **5** marks.*

(viii) *In addition to this, note that a separate question has been provided for Visually Impaired candidates in lieu of questions having visual inputs, map etc. Such questions are to be attempted by Visually Impaired candidates only.*

(ix) *There is no overall choice given in the question paper. However, an internal choice has been provided in a few questions in all sections other than Section A.*

SECTION A

*Questions no. **1** to **17** are Multiple Choice Type Questions.* *17×1=17*

1. Two statements are given below. They are Assertion (A) and Reason (R). Read both the statements carefully and choose the correct option.

Assertion (A) : Industries based on cheap, bulky and weight-losing material are located close to the sources of raw materials.

Reason (R) : It is followed to reduce the cost of products.

Options :

(A) Both (A) and (R) are true and (R) is the correct explanation of (A).

(B) Both (A) and (R) are true, but (R) is ***not*** the correct explanation of (A).

(C) (A) is incorrect, but (R) is correct.

(D) (A) is correct, but (R) is incorrect.

2. 'भोजन संग्रहण' की गतिविधि से संबंधित निम्नलिखित कथनों को ध्यानपूर्वक पढ़िए और सही विकल्प का चयन कीजिए।

I. सामान्यत: संग्रहण का कार्य कठोर जलवायुविक दशाओं में किया जाता है।

II. आधुनिक समय में, कुछ संग्रहण का कार्य बाज़ार-उन्मुख है।

III. डेनमार्क संग्रहण क्रियाकलापों का विशिष्ट उदाहरण है।

IV. संग्रहण का कार्य मुख्यत: आदिमकालीन समाज के लोगों द्वारा किया जाता है।

विकल्प :

(A) I, II और IV सही हैं।

(B) I, II और III सही हैं।

(C) II, III और IV सही हैं।

(D) I, III और IV सही हैं।

3. 'फुटकर व्यापार' से संबंधित सही कथन का चयन कीजिए।

(A) यह केवल नगरीय केन्द्रों में होता है।

(B) फुटकर व्यापारी संग्रहण और वितरण के केन्द्र होते हैं।

(C) यह उपभोक्ताओं को वस्तुओं के प्रत्यक्ष विक्रय से संबंधित है।

(D) फुटकर व्यापारी मुख्यत: अपने विनिर्देशों पर सीधे वस्तुओं का विनिर्माण कराते हैं।

4. निम्नलिखित में से कौन-सा जलमार्ग 'पनामा नहर' का उपयोग करता है ?

(A) योकोहामा और वैंकूवर के बीच

(B) ऑकलैंड और होनोलूलू के बीच

(C) सान फ्रांसिस्को और न्यूयार्क के बीच

(D) लंदन और अदन के बीच

5. थोक नौभार के लिए विशेषीकृत पत्तन कहलाते हैं :

(A) अंतर्देशीय पत्तन

(B) औद्योगिक पत्तन

(C) बाह्य पत्तन

(D) विस्तृत पत्तन

2. Read the following statements related to 'gathering' carefully and choose the correct option.

I. Generally gathering is practised in the regions with harsh climatic conditions.

II. In modern times, some gathering is market-oriented.

III. Denmark is a classical example of gathering activities.

IV. Gathering is practised mostly by primitive societies.

Options :

(A) I, II and IV are correct.

(B) I, II and III are correct.

(C) II, III and IV are correct.

(D) I, III and IV are correct.

3. Choose the correct statement related to 'retail trading'.

(A) It takes place in urban centres only.

(B) Retail traders are the collection and distribution centres.

(C) It is concerned with the sale of goods directly to the consumers.

(D) Retail traders primarily direct the goods to be manufactured to their specifications.

4. Which one of the following waterways uses the 'Panama Canal' ?

(A) Between Yokohama and Vancouver

(B) Between Auckland and Honolulu

(C) Between San Francisco and New York

(D) Between London and Aden

5. The ports specialised in bulk cargo are called :

(A) Inland Ports

(B) Industrial Ports

(C) Out Ports

(D) Comprehensive Ports

6. निम्नलिखित राज्यों को उनके बॉक्साइट के उत्पादन के अनुसार उच्चतम से निम्नतम क्रम में व्यवस्थित कीजिए और सही विकल्प का चयन कीजिए।

I. ओडिशा
II. गुजरात
III. छत्तीसगढ़
IV. मध्य प्रदेश

विकल्प :

(A) III, II, I, IV
(B) IV, I, III, II
(C) I, II, III, IV
(D) III, IV, II, I

7. भौमजल संसाधन का मध्यम दर से उपयोग करने वाले राज्यों के सही समूह का चयन कीजिए।

(A) उत्तर प्रदेश, हरियाणा, राजस्थान

(B) छत्तीसगढ़, केरल, पंजाब

(C) गुजरात, उत्तर प्रदेश, बिहार

(D) हरियाणा, हिमाचल प्रदेश, उत्तराखण्ड

8. विश्व की सबसे लंबी राजमार्ग सुरंग, अटल टनल का निर्माण हिमालय की निम्नलिखित में से किस श्रेणी में किया गया है ?

(A) पीरपंजाल
(B) काराकोरम
(C) ज़ास्कर
(D) लद्दाख

9. नीचे दो कथन दिए गए हैं। ये अभिकथन (A) और कारण (R) हैं। दोनों कथनों को ध्यानपूर्वक पढ़िए और सही विकल्प का चयन कीजिए।

अभिकथन (A) : अंतर्राष्ट्रीय व्यापार सभी देशों के लिए परस्पर लाभदायक है।

कारण (R) : यह आवश्यकता की वस्तुओं को अन्य देशों से प्राप्त करने में सहायता करता है।

विकल्प :

(A) (A) और (R) दोनों सही हैं और (R), (A) की सही व्याख्या है।

(B) (A) और (R) दोनों सही हैं, लेकिन (R), (A) की सही व्याख्या ***नहीं*** है।

(C) (A) सही है, लेकिन (R) ग़लत है।

(D) (A) ग़लत है, लेकिन (R) सही है।

6. Arrange the following states from the highest to the lowest order according to their production of Bauxite and choose the correct option.

I. Odisha
II. Gujarat
III. Chhattisgarh
IV. Madhya Pradesh

Options :

(A) III, II, I, IV
(B) IV, I, III, II
(C) I, II, III, IV
(D) III, IV, II, I

7. Choose the correct group of states utilizing their groundwater resource moderately.

(A) Uttar Pradesh, Haryana, Rajasthan
(B) Chhattisgarh, Kerala, Punjab
(C) Gujarat, Uttar Pradesh, Bihar
(D) Haryana, Himachal Pradesh, Uttarakhand

8. The world's longest highway tunnel, Atal Tunnel is constructed across which one of the following ranges of the Himalayas ?

(A) Pir Panjal
(B) Karakoram
(C) Zaskar
(D) Ladakh

9. Two statements are given below. They are Assertion (A) and Reason (R). Read both the statements carefully and choose the correct option.

Assertion (A) : International trade is mutually beneficial to nations.

Reason (R) : It helps in getting the needed items from other countries.

Options :

(A) Both (A) and (R) are true and (R) is the correct explanation of (A).
(B) Both (A) and (R) are true, but (R) is ***not*** the correct explanation of (A).
(C) (A) is correct, but (R) is incorrect.
(D) (A) is incorrect, but (R) is correct.

10. निम्नलिखित में से कौन-सा दिल्ली में यमुना के जल का सबसे प्रमुख प्रदूषक है ?

(A) बाढ़ के पानी का फैलाव

(B) घरेलू अपशिष्ट को नदी में डालना

(C) कीटनाशकों का उपयोग

(D) उर्वरकों का उपयोग

11. जल-जनित बीमारियों के सही समुच्चय की पहचान कीजिए।

(A) दमा, सिरदर्द और दस्त (डायरिया)

(B) हेपेटाइटिस, दमा और रक्तचाप

(C) आँतों के कृमि, सिरदर्द और रक्तचाप

(D) हेपेटाइटिस, दस्त (डायरिया) और आँतों के कृमि

12. भारत में ग्रामीण से नगरीय क्षेत्र की ओर जनसंख्या प्रवास के निम्नलिखित कारकों को ध्यानपूर्वक पढ़िए और प्रतिकर्ष कारकों के सही विकल्प का चयन कीजिए।

I. बेरोज़गारी

II. रोज़गार के अवसर

III. आर्थिक पिछड़ापन

IV. चिकित्सा सुविधाओं का अभाव

विकल्प :

(A) केवल I, II और III सही हैं।

(B) केवल I, II और IV सही हैं।

(C) केवल II, III और IV सही हैं।

(D) केवल I, III और IV सही हैं।

10. Which one of the following is the main polluter of Yamuna water in Delhi ?

(A) Flood water spreading

(B) Dumping of domestic waste

(C) Use of pesticides

(D) Use of fertilizers

11. Identify the correct set of water-borne diseases.

(A) Asthma, Headache and Diarrhoea

(B) Hepatitis, Asthma and Blood pressure

(C) Intestinal worms, Headache and Blood pressure

(D) Hepatitis, Diarrhoea and Intestinal worms

12. Read the following factors of population migration in India from rural to urban areas carefully and choose the correct option of push factors.

I. Unemployment

II. Job opportunities

III. Economic backwardness

IV. Lack of medical facilities

Options :

(A) Only I, II and III are correct.

(B) Only I, II and IV are correct.

(C) Only II, III and IV are correct.

(D) Only I, III and IV are correct.

13. ''कृषि योग्य भूमि पर दबाव का कारण केवल सीमित उपलब्धता ही नहीं, वरन इसकी गुणवत्ता में कमी भी इसका कारण है।'' इस कथन के संदर्भ में निम्नलिखित कारणों को ध्यानपूर्वक पढ़िए और सही विकल्प का चयन कीजिए।

I. मृदा अपरदन तथा जलाक्रांतता

II. मृदा की लवणता तथा भू-क्षारता

III. समृद्ध भू-उर्वरकता और बहुफ़सली कृषि

IV. भूमि की उत्पादकता में कमी

विकल्प :

(A) केवल I, II और III सही हैं।

(B) केवल I, II और IV सही हैं।

(C) केवल I, III और IV सही हैं।

(D) केवल II, III और IV सही हैं।

14. निम्नलिखित में से 'नमामि गंगे कार्यक्रम' के एक उद्देश्य का चयन कीजिए :

(A) औद्योगिक प्रवाह की निगरानी

(B) नहरों के जाल का विकास

(C) जल प्रबंधन के लिए बाँध

(D) असम में 'गंगा ग्राम' की स्थापना

*निम्नलिखित तालिका का ध्यानपूर्वक अध्ययन कीजिए और प्रश्न संख्या **15** से **17** तक के उत्तर लिखिए :*

मानव विकास सूचकांक (2021)

क्र. सं.	देश का नाम	एच.डी.आई. मूल्य (2021)
1.	इज़राइल	0·919
2.	मैक्सिको	0·758
3.	स्विट्ज़रलैंड	0·962
4.	सिंगापुर	0·939
5.	क्यूबा	0·764
6.	ऑस्ट्रिया	0·916
7.	जर्मनी	0·942
8.	चिली	0·855

15. तालिका में दिए गए देशों में निम्नलिखित में से किस महाद्वीप के अधिकतम देश हैं ?

(A) उत्तर अमेरिका

(B) दक्षिण अमेरिका

(C) यूरोप

(D) एशिया

13. "The pressure on agricultural land increases not only due to the limited availability, but also by deterioration of quality of agricultural land." In the context of this statement read the following reasons carefully and choose the correct option.

I. Soil erosion and waterlogging.

II. Salinisation and alkalinisation of soil.

III. Rich land fertility and multiple cropping.

IV. Decline in land productivity.

Options :

(A) Only I, II and III are correct. (B) Only I, II and IV are correct.

(C) Only I, III and IV are correct. (D) Only II, III and IV are correct.

14. Choose an objective of the 'Namami Gange Programme' from the following :

(A) To monitor industrial effluents

(B) To develop the network of canals

(C) To construct dams for water management

(D) To develop 'Ganga Grams' in Assam

*Study the following table carefully and answer the questions from **15** to **17** :*

Human Development Index (2021)

S. No.	Country's name	HDI Value (2021)
1.	Israel	0·919
2.	Mexico	0·758
3.	Switzerland	0·962
4.	Singapore	0·939
5.	Cuba	0·764
6.	Austria	0·916
7.	Germany	0·942
8.	Chile	0·855

15. The maximum number of countries given in the table belong to which one of the following continents ?

(A) North America (B) South America

(C) Europe (D) Asia

16. निम्नलिखित देशों को मानव विकास सूचकांक मूल्य के निम्न से उच्च क्रम में व्यवस्थित कीजिए और सही विकल्प का चयन कीजिए।

I. सिंगापुर
II. जर्मनी
III. मैक्सिको
IV. इज़राइल

विकल्प :

(A) III, IV, II, I
(B) III, IV, I, II
(C) IV, III, I, II
(D) IV, III, II, I

17. सही सुमेलित युग्म का चयन कीजिए।

	(देश)	*(महाद्वीप)*
(A)	ऑस्ट्रिया	यूरोप
(B)	क्यूबा	अफ्रीका
(C)	चिली	एशिया
(D)	मैक्सिको	दक्षिण अमेरिका

खण्ड ख

*प्रश्न संख्या **18** एवं **19** स्रोत-आधारित प्रश्न हैं।* *2×3 = 6*

18. दिए गए अनुच्छेद को ध्यानपूर्वक पढ़िए और उसके नीचे दिए गए प्रश्नों के उत्तर दीजिए :

अनेक व्यवसायी होते हैं जो फीस का भुगतान होने पर अपनी सेवाएँ प्रदान करते हैं। अत: सभी प्रकार की सेवाएँ विशिष्ट कौशल होते हैं जो भुगतान के बदले प्राप्त होते हैं। स्वास्थ्य, शिक्षा, विधि, प्रशासन और मनोरंजन इत्यादि को व्यावसायिक कुशलता की आवश्यकता है। इन सेवाओं को अन्य सैद्धांतिक ज्ञान और क्रियात्मक प्रशिक्षण की आवश्यकता होती है। तृतीयक क्रियाकलाप सेवा सेक्टर से संबंधित हैं। जनशक्ति सेवा सेक्टर का एक महत्त्वपूर्ण कारक है क्योंकि अधिकांश तृतीयक क्रियाकलापों का निष्पादन कुशल श्रमिक, व्यावसायिक दृष्टि से प्रशिक्षित विशेषज्ञ और परामर्शदाताओं द्वारा होता है। आर्थिक विकास की आरंभिक अवस्थाओं में, लोगों का एक बड़ा अनुपात प्राथमिक सेक्टर में कार्य करता था। एक विकसित अर्थव्यवस्था में बहुसंख्यक श्रमिक तृतीयक क्रियाकलापों में रोज़गार पाते हैं और अपेक्षाकृत कम संख्या में द्वितीयक सेक्टर में कार्यरत होते हैं।

(18.1) कोई व्यक्ति किसी व्यवसायी की सेवा कैसे प्राप्त कर सकता है ? *1*

(18.2) द्वितीयक एवं तृतीयक क्षेत्रक के मध्य किसी एक अंतर की व्याख्या कीजिए। *1*

(18.3) प्राथमिक एवं द्वितीयक क्षेत्रक में संबंध के किसी एक उदाहरण का वर्णन कीजिए। *1*

16. Arrange the following countries from low to high order of Human Development Index value and choose the correct option.

I.	Singapore	II.	Germany
III.	Mexico	IV.	Israel

Options :

(A)	III, IV, II, I	(B)	III, IV, I, II
(C)	IV, III, I, II	(D)	IV, III, II, I

17. Choose the correctly matched pair.

	(Countries)	*(Continents)*
(A)	Austria	Europe
(B)	Cuba	Africa
(C)	Chile	Asia
(D)	Mexico	South America

SECTION B

Questions no. ***18*** *and* ***19*** *are Source-based Questions.* *2×3=6*

18. Read the given passage carefully and answer the questions that follow :

There are many professionals who provide their services against payment of their fee. Thus, all types of services are special skills provided in exchange of payments. Health, education, law, governance and recreation, etc., require professional skills. These services require other theoretical knowledge and practical training. Tertiary activities are related to the service sector. Manpower is an important component of the service sector as most of the tertiary activities are performed by skilled labour, professionally trained experts and consultants. In the initial stages of economic development, larger proportion of people worked in the primary sector. In a developed economy, the majority of workers get employment in tertiary activity and a moderate proportion is employed in the secondary sector.

(18.1) How can a person avail services of a professional ? *1*

(18.2) Explain any one difference between secondary and tertiary sectors. *1*

(18.3) Describe any one example of the relationship between primary and secondary sectors. *1*

19.

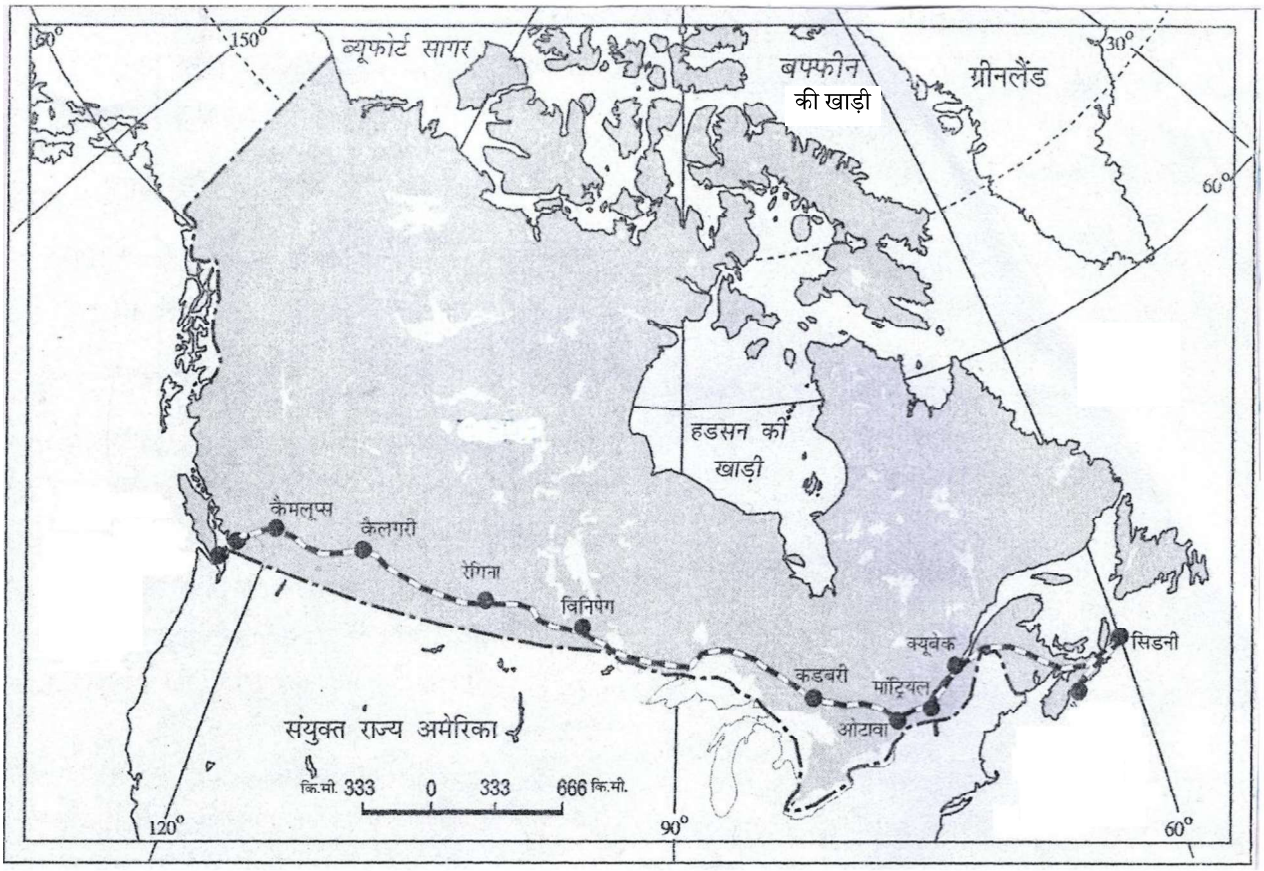

दिए गए मानचित्र का ध्यानपूर्वक अध्ययन कीजिए और उसके नीचे दिए गए प्रश्नों के उत्तर दीजिए :

(19.1) दिए गए रेलमार्ग के टर्मिनल स्टेशनों के नामों का उल्लेख कीजिए। $\frac{1}{2}+\frac{1}{2}=1$

(19.2) इस रेलमार्ग के पूर्व और पश्चिम दिशा में स्थित महासागरों के नामों का उल्लेख कीजिए। $\frac{1}{2}+\frac{1}{2}=1$

(19.3) इस रेलमार्ग के आर्थिक महत्त्व की व्याख्या कीजिए। *1*

नोट : *निम्नलिखित प्रश्न केवल **दृष्टिबाधित परीक्षार्थियों** के लिए प्रश्न संख्या **19** के स्थान पर है।*

पार-कैनेडियन रेलमार्ग की किन्हीं तीन विशेषताओं का वर्णन कीजिए। *3*

19.

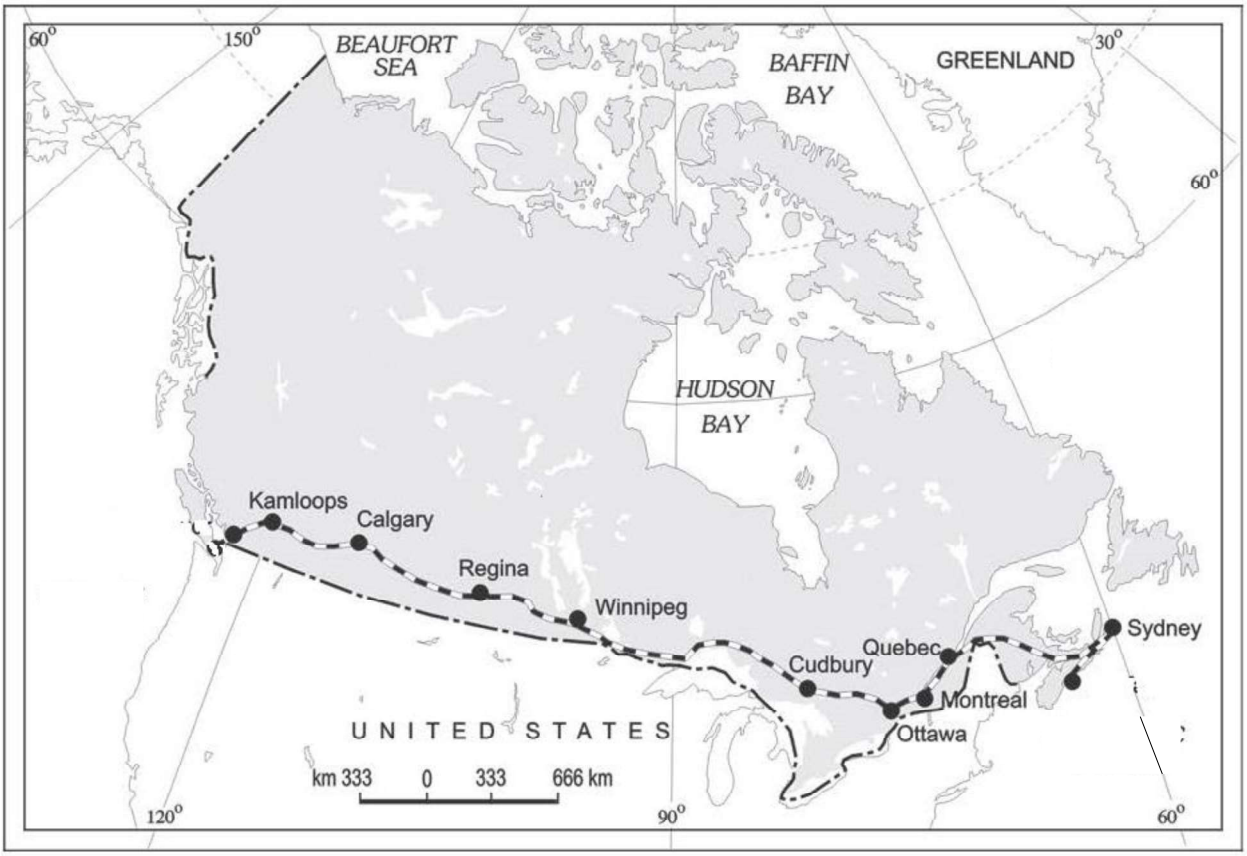

Study the given map carefully and answer the questions that follow :

(19.1) Mention the names of the terminal stations of the given railway line. $\frac{1}{2}+\frac{1}{2}=1$

(19.2) Mention the names of the oceans lying in the East and West directions of this railway line. $\frac{1}{2}+\frac{1}{2}=1$

(19.3) Explain the economic importance of this railway line. *1*

Note : *The following question is for the* ***Visually Impaired Candidates*** *only in lieu of Question No.* ***19.***

Describe any three characteristics of Trans-Canadian Railways. *3*

खण्ड ग

*प्रश्न संख्या **20** से **23** लघु-उत्तरीय प्रश्न हैं।* *4×3=12*

20. (क) मानव के प्रकृतीकरण की अवधारणा की परख कीजिए। *3*

अथवा

(ख) मानव भूगोल के मानवतावादी उपागम की परख कीजिए। *3*

21. आधुनिक समय में अंतर्राष्ट्रीय व्यापार के महत्त्व की व्याख्या कीजिए। *3*

22. भारत में 'सौर तापीय ऊर्जा' 'अनवीकरणीय ऊर्जा' की तुलना में क्यों अधिक लाभदायक है ? स्पष्ट कीजिए। *3*

23. निम्नलिखित तालिका का ध्यानपूर्वक अध्ययन कीजिए और उसके नीचे दिए गए प्रश्नों का उत्तर लिखिए :

भारत – नगरीकरण की प्रवृत्तियाँ

वर्ष	नगरों/नगरीय संकुलों की संख्या	नगरीय जनसंख्या (हज़ारों में)	कुल नगरीय जनसंख्या का %	दशकीय वृद्धि (%)
1931	2,072	33,456.0	11.99	19.12
1941	2,250	44,153.3	13.86	31.97
1951	2,843	62,443.7	17.29	41.42
1961	2,365	78,936.6	17.97	26.41
1971	2,590	1,09,114	19.91	38.23
1981	3,378	1,59,463	23.34	46.14
1991	4,689	2,17,611	25.71	36.47
2001	5,161	2,85,355	27.78	31.13

(23.1) 1941 की तुलना में 1991 में नगरों/नगरीय संकुलों की संख्या में हुई वृद्धि का उल्लेख कीजिए। *1*

(23.2) किस दशक में नगरीय जनसंख्या के प्रतिशत में न्यूनतम वृद्धि दर्ज की गई है ? *1*

(23.3) नगरीकरण की दशकीय वृद्धि का वर्णन कीजिए। *1*

खण्ड घ

*प्रश्न संख्या **24** से **28** दीर्घ-उत्तरीय प्रश्न हैं।* *5×5=25*

24. विश्व जनसंख्या के वितरण को प्रभावित करने वाले किन्हीं पाँच कारकों का विश्लेषण कीजिए। *5×1=5*

25. (क) "पशुफार्मों में पशुपालन वैज्ञानिक आधार पर किया जाता है।" इस कथन की परख कीजिए। *5*

अथवा

(ख) "मिश्रित अर्थव्यवस्था में सार्वजनिक, निजी तथा संयुक्त क्षेत्र के उद्योग होते हैं।" इस कथन की परख कीजिए। *5*

SECTION C

Questions no. ***20*** *to* ***23*** *are Short Answer Type Questions.* *4×3=12*

20. (a) Examine the concept of naturalisation of humans. *3*

OR

(b) Examine the humanistic approach of human geography. *3*

21. Explain the importance of international trade in modern times. *3*

22. Why does 'solar thermal energy' have greater advantage over 'non-renewable energy' in India ? Explain. *3*

23. Study the following table carefully and answer the questions that follow :

India – Trends of Urbanisation

Year	Number of Towns/UAs	Urban Population (in Thousands)	% of Total Population	Decennial Growth (%)
1931	2,072	33,456.0	11.99	19.12
1941	2,250	44,153.3	13.86	31.97
1951	2,843	62,443.7	17.29	41.42
1961	2,365	78,936.6	17.97	26.41
1971	2,590	1,09,114	19.91	38.23
1981	3,378	1,59,463	23.34	46.14
1991	4,689	2,17,611	25.71	36.47
2001	5,161	2,85,355	27.78	31.13

(23.1) Mention the increase in number of towns/UAs in 1991 in comparison to 1941. *1*

(23.2) In which decade is the minimum increase in the percentage of urban population recorded ? *1*

(23.3) Describe the decennial growth of urbanisation. *1*

SECTION D

Questions no. ***24*** *to* ***28*** *are Long Answer Type Questions.* *5×5=25*

24. Analyse any five factors influencing the distribution of world population. *5×1=5*

25. (a) "Rearing of animals in ranches is organized on the scientific basis." Examine the statement. *5*

OR

(b) "Mixed economies have public, private and joint sector industries." Examine the statement. *5*

26. (क) वैयक्तिक संचार तंत्र उपयोगकर्ता को किस प्रकार ज्ञान एवं सूचना की दुनिया में सीधे पहुँच बनाने में सहायक है ? विश्लेषण कीजिए। *5*

अथवा

(ख) भारत में आयात के बदलते प्रारूप का विश्लेषण कीजिए। *5*

27. (क) 'साझी संपत्ति संसाधन' की अवधारणा को परिभाषित कीजिए । भारत में साझी संपत्ति संसाधनों की किन्हीं चार विशेषताओं की व्याख्या कीजिए। *1+4=5*

अथवा

(ख) भारत में 'सिंचित' और 'वर्षा निर्भर कृषि' में उदाहरणों सहित अंतर स्पष्ट कीजिए। *5*

28. (क) "भारत में जनसंख्या घनत्व की स्थानिक भिन्नता पाई जाती है ।" उदाहरणों सहित इस कथन की व्याख्या कीजिए। *5*

अथवा

(ख) "भारत में जनसंख्या के वितरण का प्रतिरूप अत्यधिक असमान है ।" उदाहरणों सहित इस कथन की व्याख्या कीजिए। *5*

खण्ड ङ

*प्रश्न संख्या **29** एवं **30** मानचित्र-आधारित प्रश्न हैं।* *2×5=10*

29. दिए गए विश्व के राजनीतिक रेखा-मानचित्र (पृष्ठ 25 पर) में, सात भौगोलिक लक्षणों को A, B, C, D, E, F और G के रूप में अंकित किया गया है। निम्नलिखित जानकारी की सहायता से किन्हीं ***पाँच*** की पहचान कीजिए और उनके सही नाम उनके समीप खींची गई रेखाओं पर लिखिए : *5×1=5*

A. चलवासी पशुचारण का एक क्षेत्र

B. एक मुख्य समुद्री पत्तन

C. विस्तृत वाणिज्य अनाज कृषि का एक क्षेत्र

D. एक प्रमुख वायु पत्तन

E. एक आंतरिक जलमार्ग

F. एक प्रमुख वायु पत्तन

G. पार-महाद्वीपीय रेलमार्ग का एक टर्मिनल स्टेशन

26. (a) How does personal communication system enable the user to establish direct contact with the world of knowledge and information ? Analyse. *5*

OR

(b) Analyse the changing pattern of imports in India. *5*

27. (a) Define the concept of 'Common Property Resource'. Explain any four characteristics of common property resources in India. *1+4=5*

OR

(b) Distinguish between 'irrigated' and 'rainfed agriculture' in India with examples. *5*

28. (a) "Spatial variation in population density is found in India." Explain the statement with examples. *5*

OR

(b) "Population distribution pattern in India is highly uneven." Explain the statement with examples. *5*

SECTION E

Questions no. ***29*** *and* ***30*** *are Map-based Questions.* *2×5=10*

29. On the given political outline map of the world (on page 25), seven geographical features have been marked as A, B, C, D, E, F and G. Identify any ***five*** with the help of the following information and write their correct names on the lines drawn near them : *5×1=5*

A. An area of nomadic herding

B. A major sea port

C. An area of extensive commercial grain farming

D. A major airport

E. An inland waterway

F. A major airport

G. A terminal station of a trans-continental railway

नोट : *निम्नलिखित प्रश्न केवल **दृष्टिबाधित परीक्षार्थियों** के लिए प्रश्न संख्या **29** के स्थान पर हैं।*

*निम्नलिखित में से किन्हीं **पाँच** प्रश्नों के उत्तर दीजिए :* *5×1=5*

(29.1) दक्षिणी अफ्रीका में चलवासी पशुचारण क्षेत्र का नाम लिखिए।

(29.2) आस्ट्रेलिया के दक्षिण-पूर्वी भाग में स्थित मुख्य समुद्री पत्तन का नाम लिखिए।

(29.3) दक्षिण अमेरिका के विस्तृत वाणिज्य अनाज कृषि के एक क्षेत्र का नाम लिखिए।

(29.4) मैक्सिको के प्रमुख वायु पत्तन का नाम लिखिए।

(29.5) मिस्र के आंतरिक जलमार्ग का नाम लिखिए।

(29.6) जापान के प्रमुख अंतर्राष्ट्रीय वायु पत्तन का नाम लिखिए।

(29.7) पार-साइबेरियन रेलमार्ग के पश्चिमी सिरे के टर्मिनल स्टेशन का नाम लिखिए।

30. दिए गए भारत के राजनीतिक रेखा-मानचित्र (पृष्ठ 27 पर) में, निम्नलिखित सात भौगोलिक लक्षणों में से किन्हीं ***पाँच*** को उपयुक्त चिह्नों द्वारा अंकित कीजिए और उनके नाम लिखिए : *5×1=5*

(30.1) चावल के उत्पादन में अग्रणी राज्य

(30.2) उत्तर प्रदेश में एक तेल शोधनशाला

(30.3) वेम्बनाड कायाल के मुहाने पर स्थित समुद्री पत्तन

(30.4) दक्षिणी ओडिशा में स्थित महत्त्वपूर्ण बॉक्साइट की खानें

(30.5) असम का अंतर्राष्ट्रीय वायु पत्तन

(30.6) दक्षिणी छत्तीसगढ़ में स्थित महत्त्वपूर्ण लौह अयस्क की खानें

(30.7) दक्षिणी राजस्थान में स्थित महत्त्वपूर्ण ताँबे की खानें

Note : *The following questions are for* ***Visually Impaired Candidates*** *only in lieu of Question No.* ***29****.*

Answer any ***five*** *questions out of the following :* *5×1=5*

(29.1) Name the area of nomadic herding in Southern Africa.

(29.2) Name a major sea port located in South-eastern part of Australia.

(29.3) Name an area of extensive commercial grain farming of South America.

(29.4) Name a major airport in Mexico.

(29.5) Name the inland waterway of Egypt.

(29.6) Name the major international airport of Japan.

(29.7) Name the terminal station of the western end of Trans-Siberian Railway.

30. On the given political outline map of India (on page 27), locate and label any ***five*** of the following seven geographical features with appropriate symbols : *5×1=5*

(30.1) The state leading in the production of rice

(30.2) An oil refinery in Uttar Pradesh

(30.3) The sea port situated at the head of Vembanad Kayal

(30.4) Important bauxite mines located in southern Odisha

(30.5) The international airport in Assam

(30.6) Important iron ore mines located in southern Chhattisgarh

(30.7) Important copper mines located in southern Rajasthan

नोट : *निम्नलिखित प्रश्न केवल* ***दृष्टिबाधित परीक्षार्थियों*** *के लिए प्रश्न संख्या* **30** *के स्थान पर हैं।*

निम्नलिखित में से किन्हीं ***पाँच*** *प्रश्नों के उत्तर दीजिए :* *5×1=5*

(30.1) चावल के उत्पादन में अग्रणी राज्य का नाम लिखिए।

(30.2) उस स्थान का नाम लिखिए जहाँ उत्तर प्रदेश में तेल शोधनशाला स्थित है।

(30.3) वेम्बनाड कायाल के मुहाने पर स्थित समुद्री पत्तन का नाम लिखिए।

(30.4) उस स्थान का नाम लिखिए जहाँ दक्षिणी ओडिशा में महत्त्वपूर्ण बॉक्साइट की खानें स्थित हैं।

(30.5) असम के अंतर्राष्ट्रीय वायु पत्तन का नाम लिखिए।

(30.6) उस स्थान का नाम लिखिए जहाँ दक्षिणी छत्तीसगढ़ में महत्त्वपूर्ण लौह अयस्क की खानें स्थित हैं।

(30.7) उस स्थान का नाम लिखिए जहाँ दक्षिणी राजस्थान में महत्त्वपूर्ण ताँबा की खानें स्थित हैं।

Note : *The following questions are for* ***Visually Impaired Candidates*** *only in lieu of Question No.* ***30.***

Answer any ***five*** *questions out of the following :* *5×1=5*

(30.1) Name the state leading in the production of rice.

(30.2) Name the place where an oil refinery is located in Uttar Pradesh.

(30.3) Name the sea port situated at the head of Vembanad Kayal.

(30.4) Name the place where important bauxite mines are located in southern Odisha.

(30.5) Name the international airport in Assam.

(30.6) Name the place where important iron ore mines are located in southern Chhattisgarh.

(30.7) Name the place where important copper mines are located in southern Rajasthan.

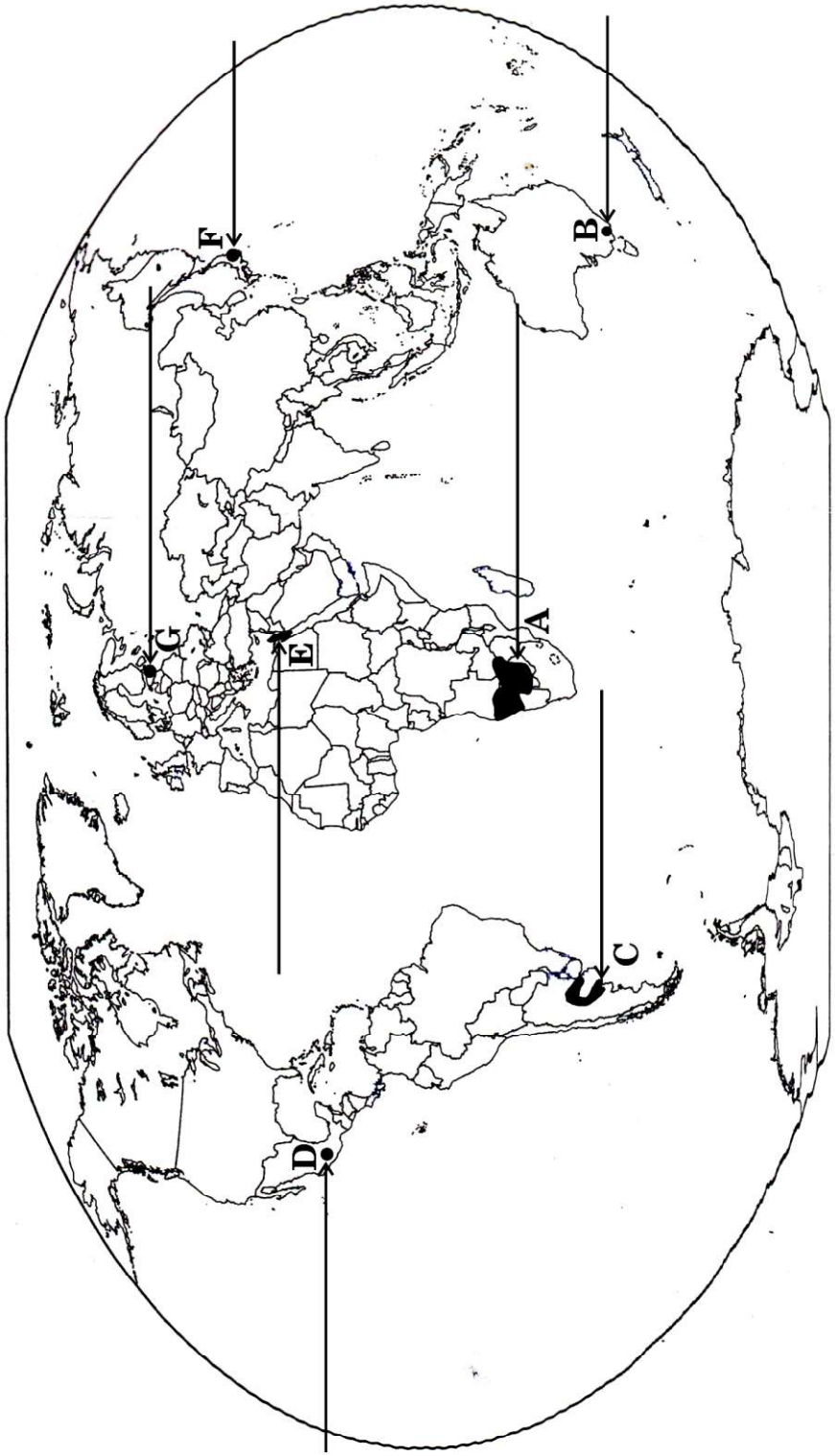

प्रश्न संख्या 29 के लिए

For question no. 29

विश्व – राजनीतिक

WORLD-POLITICAL

प्रश्न संख्या 30 के लिए

For question no. 30

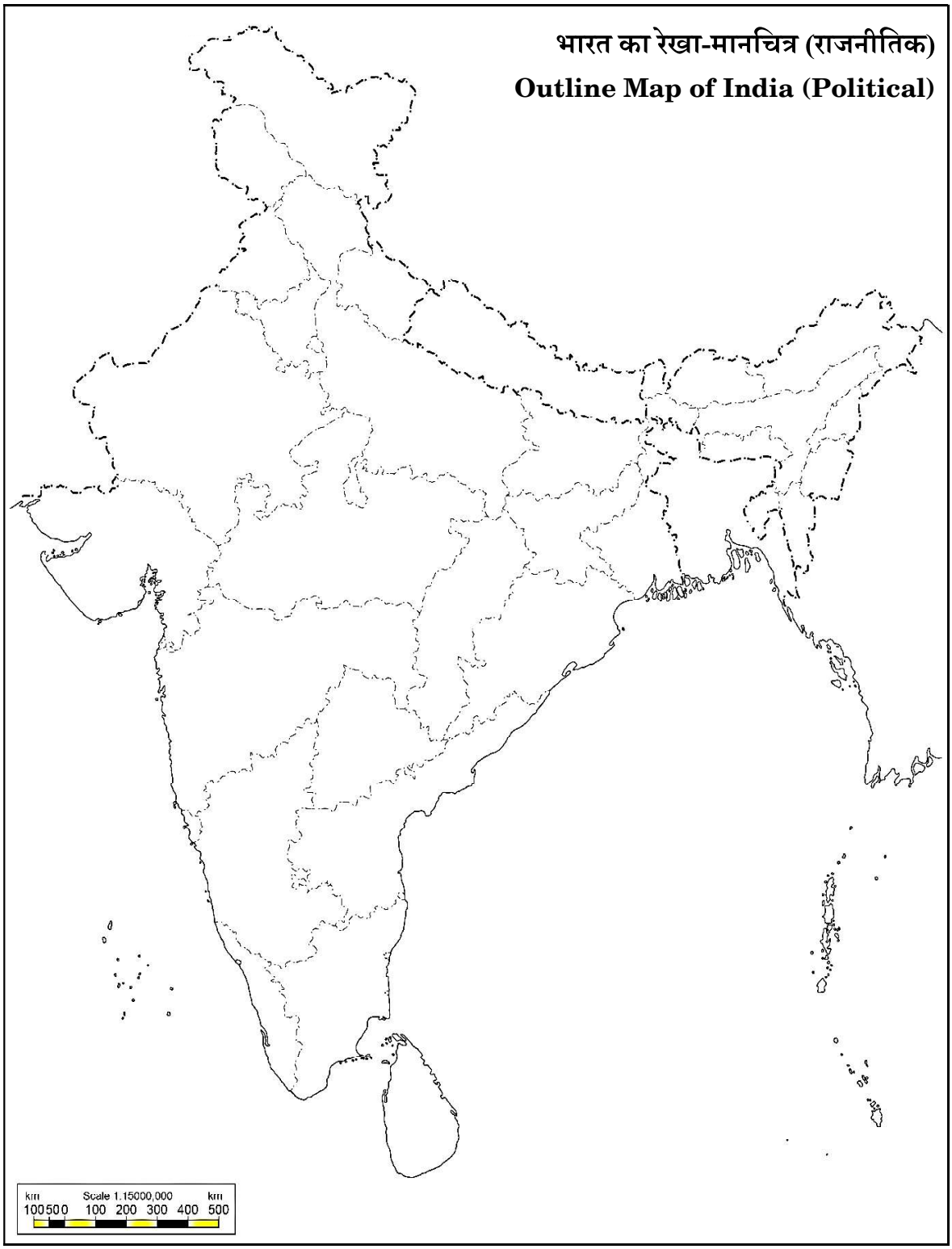